都道府県のクイズプリントシリーズ

西日本のカタチあてクイズプリント 3

つぎの かたちは どこの 都道府県かな？ クイズに ちょうせんしよう！

No.	形	都道府県
1	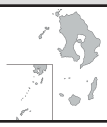	
2	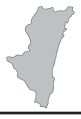	
3	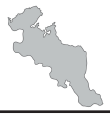	
4	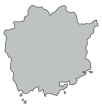	
5	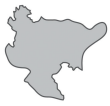	
6	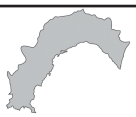	
7	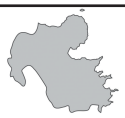	
8	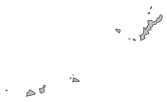	
9	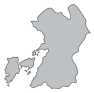	
10	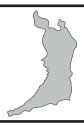	
11	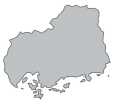	
12	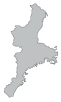	
13	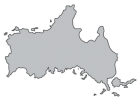	
14	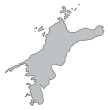	
15	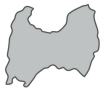	

No.	形	都道府県
16	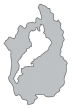	
17	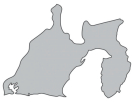	
18	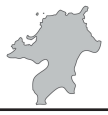	
19	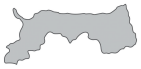	
20	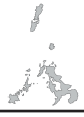	
21	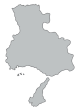	
22	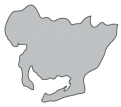	
23	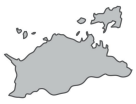	
24	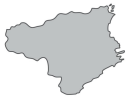	
25	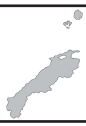	
26	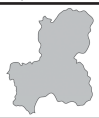	
27	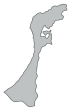	
28	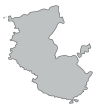	
29	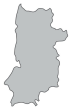	
30	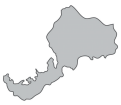	