# 東日本のカタチあてクイズプリント 3

つぎの かたちは どこの 都道府県かな？ クイズに ちょうせんしよう！

| No. | 形 | 都道府県 |
|---|---|---|
| 1 | 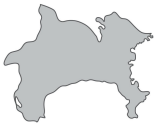 | |
| 2 | 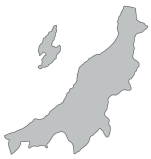 | |
| 3 | 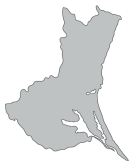 | |
| 4 | 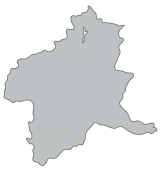 | |
| 5 | 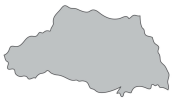 | |
| 6 | 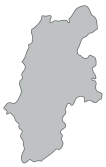 | |
| 7 | 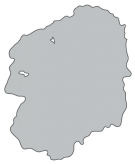 | |
| 8 | 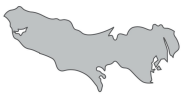 | |
| 9 | 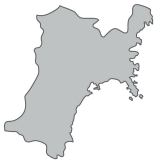 | |

| No. | 形 | 都道府県 |
|---|---|---|
| 10 | 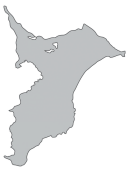 | |
| 11 | 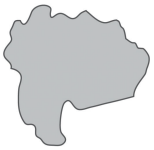 | |
| 12 | 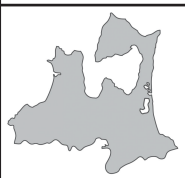 | |
| 13 | 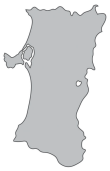 | |
| 14 | 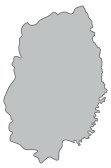 | |
| 15 | 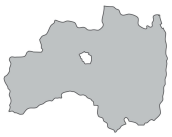 | |
| 16 | 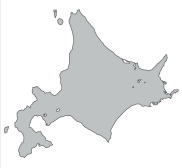 | |
| 17 | 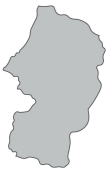 | |